CENTRALNA KOMISJA EGZAMINACYJNA

Arkusz zawiera informacje prawnie chronione do momentu rozpoczęcia egzaminu.

WYPEŁNIA ZESPÓŁ NADZORUJĄCY

KOD | **PESEL**

Miejsce na naklejkę.
Sprawdź, czy kod na naklejce to **E-Q00**.

EGZAMIN MATURALNY
MATEMATYKA – POZIOM PODSTAWOWY

WYPEŁNIA ZESPÓŁ NADZORUJĄCY

Uprawnienia zdającego do:

- ☐ nieprzenoszenia zaznaczeń na kartę
- ☐ dostosowania zasad oceniania
- ☐ dostosowania w zw. z dyskalkulią.

TEST DIAGNOSTYCZNY

TERMIN: **marzec 2021 r.**
CZAS PRACY: **do 200 minut**
(Czas może być przedłużony zgodnie z przyznanym dostosowaniem.)
LICZBA PUNKTÓW DO UZYSKANIA: **45**

EMAP-P0-**Q00**-2103

Instrukcja dla zdającego

1. Sprawdź, czy arkusz egzaminacyjny zawiera 75 stron (zadania 1–35). Ewentualny brak zgłoś przewodniczącemu zespołu nadzorującego egzamin.
2. Rozwiązania zadań i odpowiedzi wpisuj w miejscu na to przeznaczonym.

Układ graficzny
© CKE 2021

3. Pamiętaj, że pominięcie argumentacji lub istotnych obliczeń w rozwiązaniu zadania otwartego (29–35) może spowodować, że za to rozwiązanie nie otrzymasz pełnej liczby punktów.
4. Pisz czytelnie i używaj tylko długopisu lub pióra z czarnym tuszem lub atramentem.
5. Nie używaj korektora, a błędne zapisy wyraźnie przekreśl.
6. Pamiętaj, że zapisy w brudnopisie nie będą oceniane.
7. Możesz korzystać z zestawu wzorów matematycznych, cyrkla i linijki oraz kalkulatora prostego.
8. Nie wpisuj żadnych znaków w części przeznaczonej dla egzaminatora.

Zadanie jest wydrukowane na następnej stronie.

W każdym z zadań od 1. do 28. wybierz i zaznacz na karcie odpowiedzi poprawną odpowiedź.

Zadanie 1. (0–1)

Liczba $\left(\sqrt{6}-\sqrt{2}\right)^2-2\sqrt{3}$ jest równa

A. $8-6\sqrt{3}$

B. $8-2\sqrt{3}$

C. $4-2\sqrt{3}$

D. $8-4\sqrt{3}$

BRUDNOPIS (nie podlega ocenie)

Zadanie 2. (0–1)

Liczba $2\log_5 4 - 3\log_5 \frac{1}{2}$ jest równa

A. $-\log_5 \frac{7}{2}$

B. $7\log_5 2$

C. $-\log_5 2$

D. $\log_5 2$

BRUDNOPIS (nie podlega ocenie)

Zadanie 3. (0–1)

Medyczna maseczka ochronna wielokrotnego użytku z wymiennymi filtrami wskutek podwyżki zdrożała o 40% i kosztuje obecnie $106{,}40$ zł. Cena maseczki przed podwyżką była równa

A. $63{,}84$ zł

B. $65{,}40$ zł

C. $76{,}00$ zł

D. $66{,}40$ zł

BRUDNOPIS (nie podlega ocenie)

Zadanie 4.(0–1)

Dla każdej dodatniej liczby b wyrażenie $\left(\sqrt[2]{b} \cdot \sqrt[4]{b}\right)^{\frac{1}{3}}$ jest równe

A. b^{2}

B. $b^{0,25}$

C. $b^{\frac{8}{3}}$

D. $b^{\frac{4}{3}}$

BRUDNOPIS (nie podlega ocenie)

Zadanie 5. (0–1)

Para liczb $x = 1, y = -3$ spełnia układ równań $\begin{cases} x - y = a^2 \\ (1 + a)x - 3y = -4a \end{cases}$

Wtedy a jest równe

A. 2

B. -2

C. $\sqrt{2}$

D. $-\sqrt{2}$

BRUDNOPIS (nie podlega ocenie)

Zadanie 6. (0–1)

Iloczyn wszystkich rozwiązań równania $2(x-4)(x^2-1)=0$ jest równy

A. -8

B. -4

C. 4

D. 8

BRUDNOPIS (nie podlega ocenie)

Zadanie 7. (0–1)

Zbiorem rozwiązań nierówności $\frac{12-5x}{2} < 3\left(1-\frac{1}{2}x\right)+7x$ jest

A. $\left(-\infty, \frac{2}{7}\right)$

B. $\left(\frac{2}{7}, +\infty\right)$

C. $\left(-\infty, \frac{3}{8}\right)$

D. $\left(\frac{3}{8}, +\infty\right)$

BRUDNOPIS (nie podlega ocenie)

Zadanie 8. (0–1)

Funkcja liniowa $f(x) = (a-1)x + 3$ osiąga wartość najmniejszą równą 3. Wtedy

A. $a = -1$

B. $a = 0$

C. $a = 1$

D. $a = 3$

BRUDNOPIS (nie podlega ocenie)

Zadanie 9.

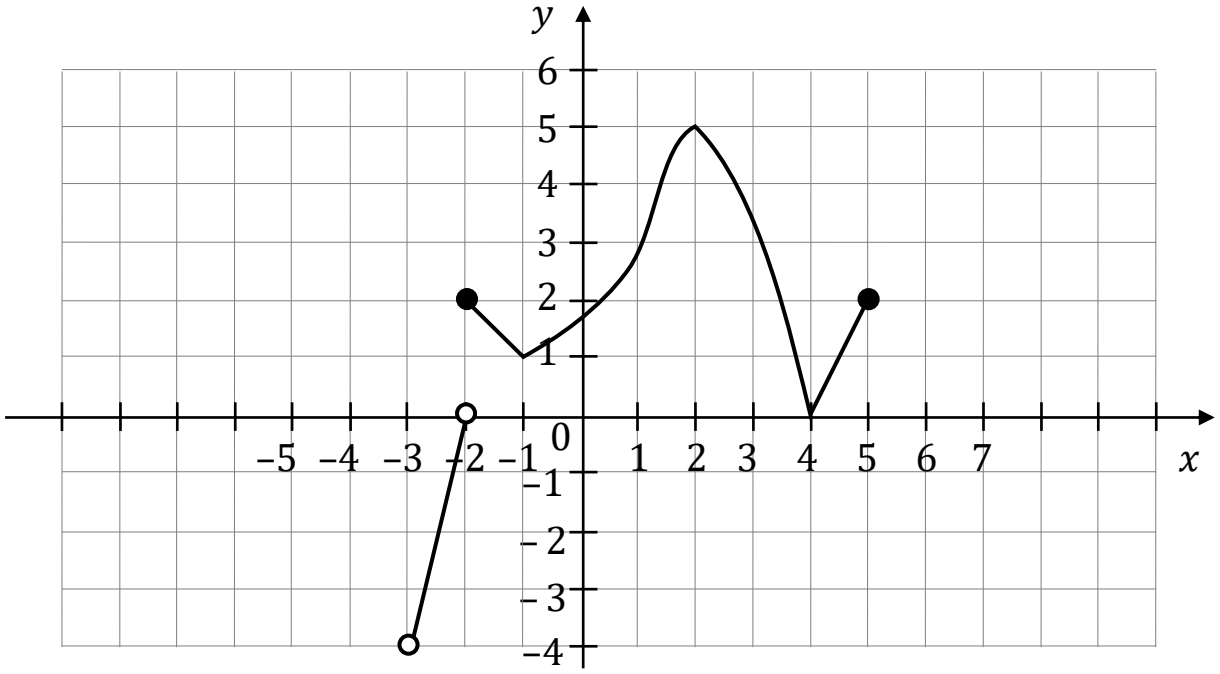

(0–1)

Na wykresie przedstawiono wykres funkcji f.

Wskaż zdanie prawdziwe.

A. Dziedziną funkcji f jest przedział $(-4, 5)$.

B. Funkcja f ma dwa miejsca zerowe.

C. Funkcja f dla argumentu 1 przyjmuje wartość (-1).

D. Zbiorem wartości funkcji f jest przedział $(-4,\ 5\rangle$.

BRUDNOPIS (nie podlega ocenie)

Zadanie 10. (0–1)

Funkcja f jest określona wzorem $f(x) = \frac{8x-7}{2x^2+1}$ dla każdej liczby rzeczywistej x. Wartość funkcji f dla argumentu 1 jest równa

A. $\frac{1}{5}$

B. $\frac{1}{3}$

C. 1

D. 2

BRUDNOPIS (nie podlega ocenie)

Zadanie 11. (0–1)

Ciąg (x, y, z) jest geometryczny. Iloczyn wszystkich wyrazów tego ciągu jest równy 64. Stąd wynika, że y jest równe

A. $3 \cdot 64$

B. $\frac{64}{3}$

C. 4

D. 3

BRUDNOPIS (*nie podlega ocenie*)

Zadanie 12. (0–1)

Ciąg (a_n), określony dla każdej liczby naturalnej $n \geq 1$, jest arytmetyczny. Różnica tego ciągu jest równa 5, a pierwszy wyraz tego ciągu jest równy (-3). Wtedy iloraz $\frac{a_4}{a_2}$ jest równy

A. $\frac{5}{3}$

B. 2

C. 6

D. 25

BRUDNOPIS (nie podlega ocenie)

Zadanie 13.

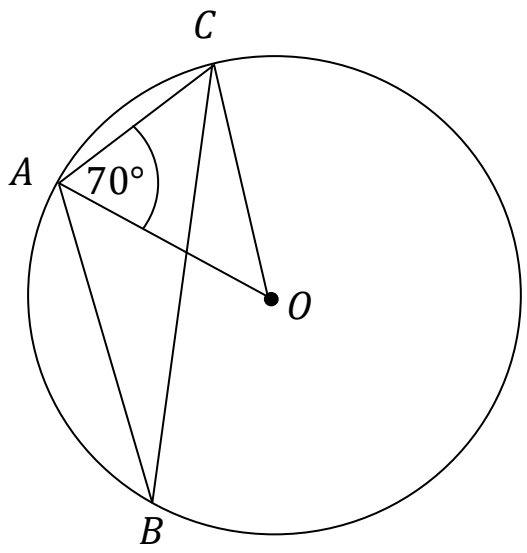

(0–1)

Trójkąt ABC jest wpisany w okrąg o środku O. Miara kąta CAO jest równa $70°$ (zobacz rysunek). Wtedy miara kąta ABC jest równa

A. $20°$

B. $25°$

C. $30°$

D. $35°$

BRUDNOPIS (*nie podlega ocenie*)

Zadanie 14. (0–1)

Ciągi $(a_n), (b_n)$ oraz (c_n) są określone dla każdej liczby naturalnej $n \geq 1$ następująco:

- $a_n = 6n^2 - n^3$
- $b_n = 2n + 13$
- $c_n = 2^n$

Wskaż zdanie prawdziwe.

A. Ciąg (a_n) jest arytmetyczny.

B. Ciąg (b_n) jest arytmetyczny.

C. Ciąg (c_n) jest arytmetyczny.

D. Wśród ciągów (a_n), (b_n), (c_n) nie ma ciągu arytmetycznego.

BRUDNOPIS (*nie podlega ocenie*)

Zadanie 15. (0–1)

Ciąg (a_n) jest określony wzorem $a_n = (-2)^n \cdot n + 1$ dla każdej liczby naturalnej $n \geq 1$. Wtedy trzeci wyraz tego ciągu jest równy

A. -24

B. -17

C. -32

D. -23

BRUDNOPIS (*nie podlega ocenie*)

Zadanie 16. (0–1)

W romb o boku $2\sqrt{3}$ i kącie $60°$ wpisano okrąg. Promień tego okręgu jest równy

A. 3

B. $\frac{1}{2}$

C. $\frac{3}{4}$

D. $\frac{3}{2}$

BRUDNOPIS (*nie podlega ocenie*)

Zadanie 17.

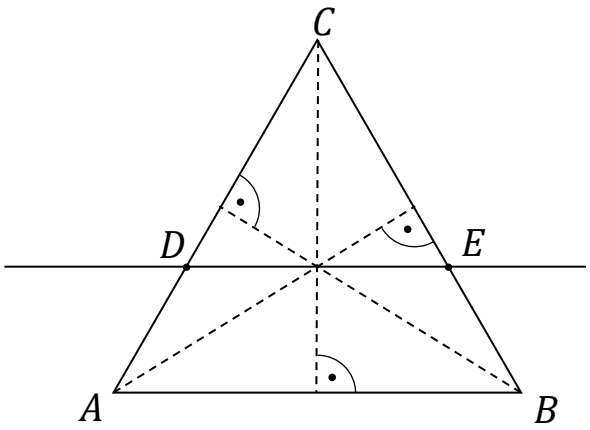

(0–1)

Przez punkt przecięcia wysokości trójkąta równobocznego ABC poprowadzono prostą DE równoległą do podstawy AB (zobacz rysunek).

Stosunek pola trójkąta ABC do pola trójkąta CDE jest równy

A. $9:4$

B. $4:1$

C. $4:9$

D. $3:2$

BRUDNOPIS (*nie podlega ocenie*)

Zadanie 18. (0–1)

Końcami odcinka PR są punkty $P = (4,7)$ i $R = (-2,-3)$. Odległość punktu $T = (3,-1)$ od środka odcinka PR jest równa

A. $\sqrt{3}$

B. $\sqrt{13}$

C. $\sqrt{17}$

D. $6\sqrt{2}$

BRUDNOPIS (*nie podlega ocenie*)

Zadanie 19. (0–1)

Kąt α jest ostry oraz $\sin\alpha = \frac{4}{5}$. Wtedy

A. $\cos\alpha = \frac{1}{5}$

B. $\cos\alpha = -\frac{1}{5}$

C. $\cos\alpha = -\frac{3}{5}$

D. $\cos\alpha = \frac{3}{5}$

BRUDNOPIS (*nie podlega ocenie*)

Zadanie 20. (0–1)

Dane są punkty $M = (6, 0)$, $N = (6, 8)$ oraz $O = (0, 0)$. Tangens kąta ostrego MON jest równy

A. $\frac{4}{3}$

B. $\frac{6}{10}$

C. $\frac{3}{4}$

D. $\frac{8}{10}$

BRUDNOPIS (*nie podlega ocenie*)

Zadanie 21. (0–1)

Proste o równaniach $y = 3ax - 2$ i $y = 2x + 3a$ są prostopadłe. Wtedy a jest równe

A. $\frac{2}{3}$

B. $-\frac{1}{6}$

C. $\frac{3}{2}$

D. -5

BRUDNOPIS (*nie podlega ocenie*)

Zadanie 22. (0–1)

Dany jest trapez $ABCD$, w którym boki AB i CD są równoległe oraz $C = (3, 5)$. Wierzchołki A i B tego trapezu leżą na prostej o równaniu $y = 5x + 3$. Wtedy bok CD tego trapezu zawiera się w prostej o równaniu

A. $y = 3x + 5$

B. $y = -\frac{1}{5}x + 3$

C. $y = 5x - 10$

D. $y = -\frac{1}{5}x + \frac{28}{5}$

BRUDNOPIS (*nie podlega ocenie*)

Zadanie 23. (0–1)

W trapezie równoramiennym $ABCD$ podstawy AB i CD mają długości równe odpowiednio a i b (przy czym $a > b$). Miara kąta ostrego trapezu jest równa $30°$. Wtedy wysokość tego trapezu jest równa

A. $\frac{a-b}{2} \cdot \sqrt{3}$

B. $\frac{a-b}{6} \cdot \sqrt{3}$

C. $\frac{a+b}{2}$

D. $\frac{a+b}{4}$

BRUDNOPIS (*nie podlega ocenie*)

Zadanie 24. (0–1)

Przekątna sześcianu ma długość $5\sqrt{3}$. Wtedy objętość tego sześcianu jest równa

A. 125

B. 75

C. $375\sqrt{3}$

D. $125\sqrt{3}$

BRUDNOPIS (nie podlega ocenie)

Zadanie 25. (0–1)

Ostrosłupy prawidłowe trójkątne O_1 i O_2 mają takie same wysokości. Długość krawędzi podstawy ostrosłupa O_1 jest trzy razy dłuższa od długości krawędzi podstawy ostrosłupa O_2. Stosunek objętości ostrosłupa O_1 do objętości ostrosłupa O_2 jest równy

A. $3 : 1$

B. $1 : 3$

C. $9 : 1$

D. $1 : 9$

BRUDNOPIS (*nie podlega ocenie*)

Zadanie 26. (0–1)

Wszystkich liczb naturalnych trzycyfrowych parzystych, w których cyfra 7 występuje dokładnie jeden raz, jest

A. 85

B. 90

C. 100

D. 150

BRUDNOPIS (*nie podlega ocenie*)

Zadanie 27. (0–1)

Ze zbioru liczb naturalnych dwucyfrowych losujemy jedną liczbę. Prawdopodobieństwo zdarzenia polegającego na tym, że wylosowana liczba jest podzielna przez 5, jest równe

A. $\frac{2}{5}$

B. $\frac{5}{100}$

C. $\frac{5}{90}$

D. $\frac{18}{90}$

BRUDNOPIS (*nie podlega ocenie*)

Zadanie 28. (0–1)

Liczba x jest dodatnia.

Mediana zestawu czterech liczb: $1 + x, 1 + 2x, 4 + 3x, 1,$ jest równa $10.$

Wtedy

A. $x = 6$

B. $x = 5{,}5$

C. $x = 2{,}5$

D. $x = 1$

BRUDNOPIS (*nie podlega ocenie*)

Zadanie 29. (0–2)

Rozwiąż nierówność:

$$3x(x+1) > x^2 + x + 24$$

Odpowiedź: ..... .

Zadanie 30. (0–2)

Rozwiąż równanie:

$$\frac{6x-1}{3x-2} = 3x + 2$$

Odpowiedź: ..... .

Zadanie 31.

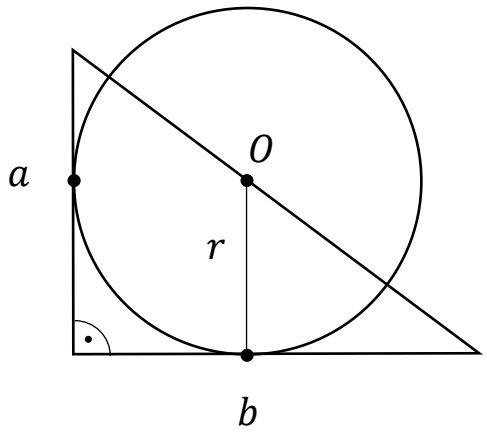

(0–2)

Dany jest trójkąt prostokątny, którego przyprostokątne mają długości a i b. Punkt O leży na przeciwprostokątnej tego trójkąta i jest środkiem okręgu stycznego do przyprostokątnych tego trójkąta (zobacz rysunek).

Wykaż, że promień r tego okręgu jest równy $\frac{ab}{a+b}$.

Zadanie 32. (0–2)

Kąt α jest ostry i $\sin\alpha + \cos\alpha = \frac{7}{5}$.

Oblicz wartość wyrażenia $2\sin\alpha\cos\alpha$.

Odpowiedź: ..... .

Zadanie 33.

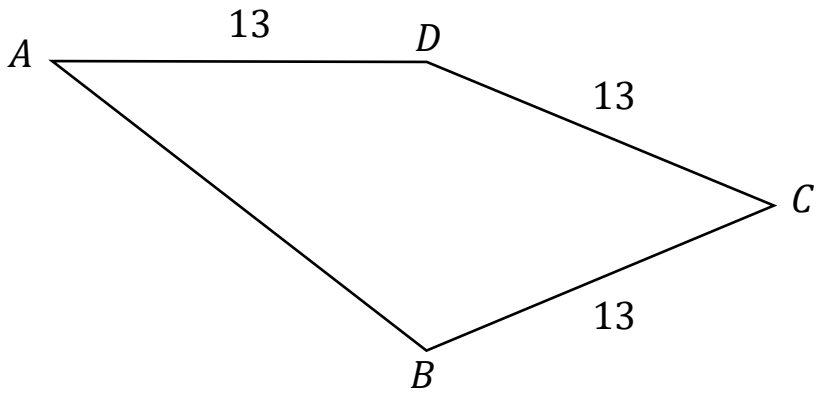

(0–2)

Dany jest czworokąt $ABCD$, w którym $|BC| = |CD| = |AD| = 13$ (zobacz rysunek). Przekątna BD tego czworokąta ma długość 10 i jest prostopadła do boku AD. Oblicz pole czworokąta $ABCD$.

Odpowiedź: ..... .

Zadanie 34. (0–2)

Funkcja kwadratowa $f(x) = x^2 + bx + c$ nie ma miejsc zerowych. Wykaż, że $1 + c > b$.

Zadanie 35. (0–5)

Rosnący ciąg arytmetyczny (a_n) jest określony dla każdej liczby naturalnej $n \geq 1$. Suma pierwszych pięciu wyrazów tego ciągu jest równa 10. Wyrazy a_3, a_5, a_{13} tworzą – w podanej kolejności – ciąg geometryczny. Wyznacz wzór na n-ty wyraz ciągu arytmetycznego (a_n).

Odpowiedź: ..... .

BRUDNOPIS (*nie podlega ocenie*)